Annexe III

Nom : …… Prénom : ……

À l'aide des étiquettes ci-dessous, reconstituez le cycle du recyclage du métal.

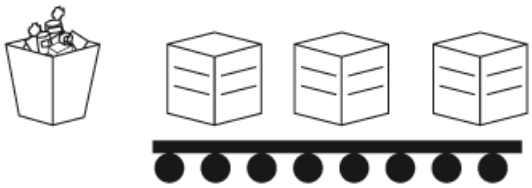

Pressage en balle

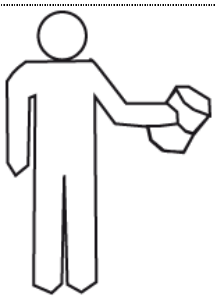

Consommateur

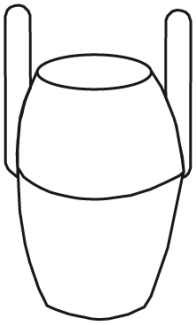

Refonte

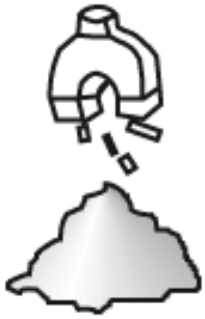

Tri magnétique

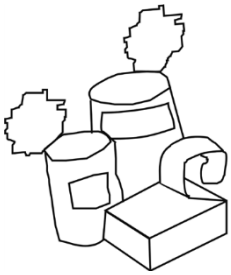

Ramassage

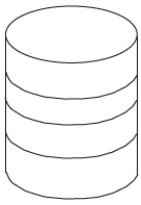

Boîte neuve

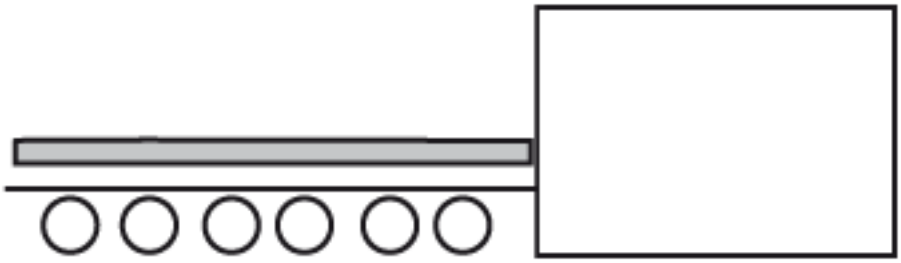

Laminoir